CIRCULO EDUCATIVO

MATEMÁTICA

TERCERO DE PRIMARIA

RECTAS PARALELAS Y PERPENDICULARES

RECTAS PARALELAS

Observa:

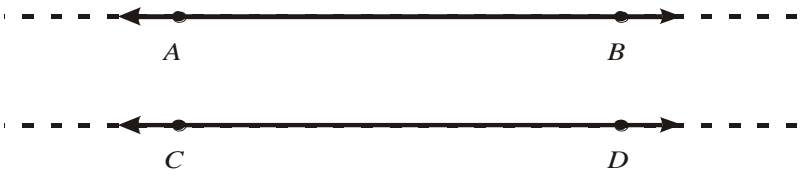

$\overleftrightarrow{AB} \,//\, \overleftrightarrow{CD}$

Se lee:

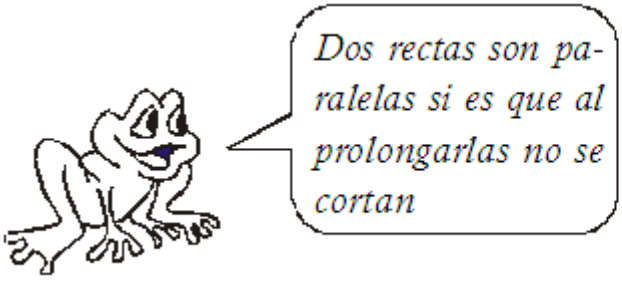

$\overleftrightarrow{AB}$ *es paralela a* $\overleftrightarrow{CD}$

RECUERDA:

// : Paralelo a

∦ : No paralelo

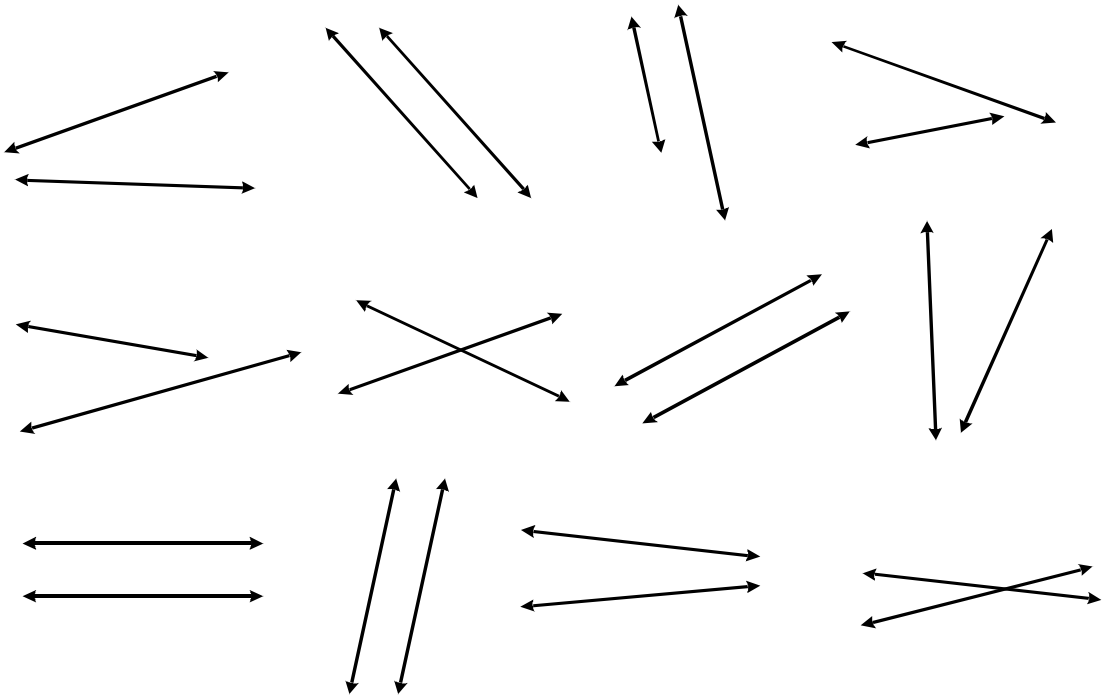

Encierra de color verde las rectas que son paralelas.

RECTAS PERPENDICULARES

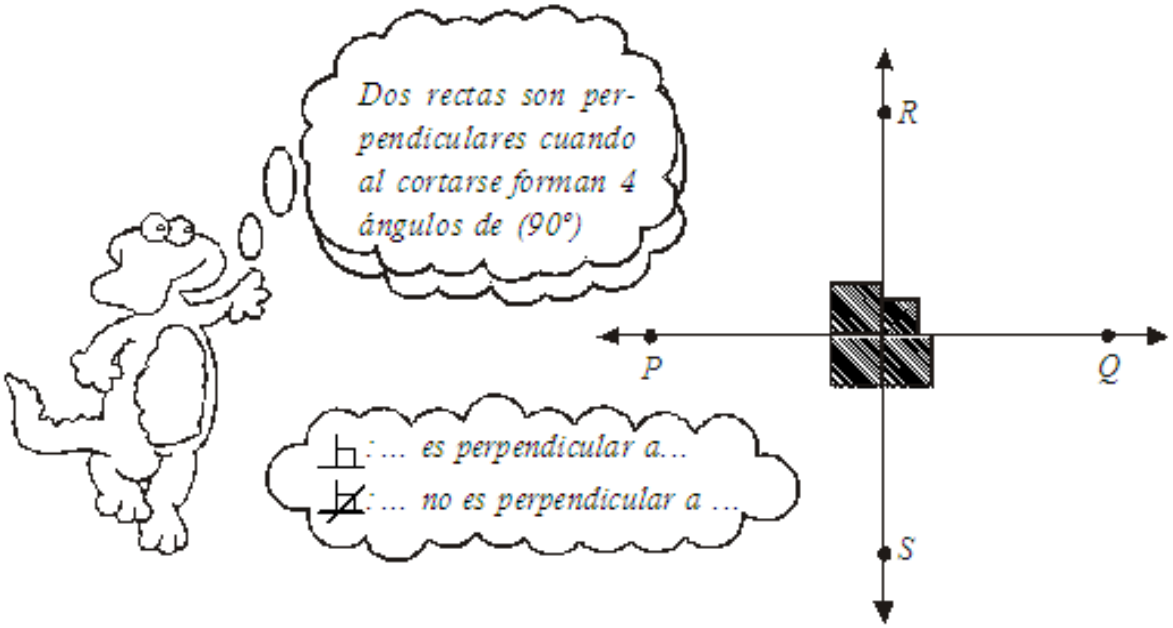

Se escribe:

Se lee: *es perpendicular a*

PRACTIQUEMOS

1.

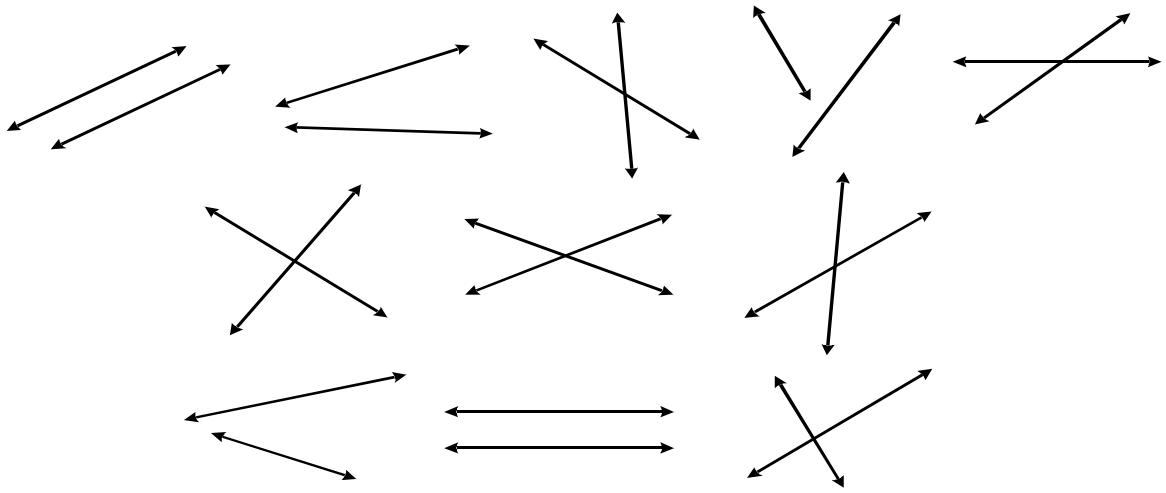

Encierra de color rojo las rectas que son perpendiculares.